Symétrie - Évaluation

O Savoir tracer un axe de symétrie et reproduire une figure symétriquement /20

1.

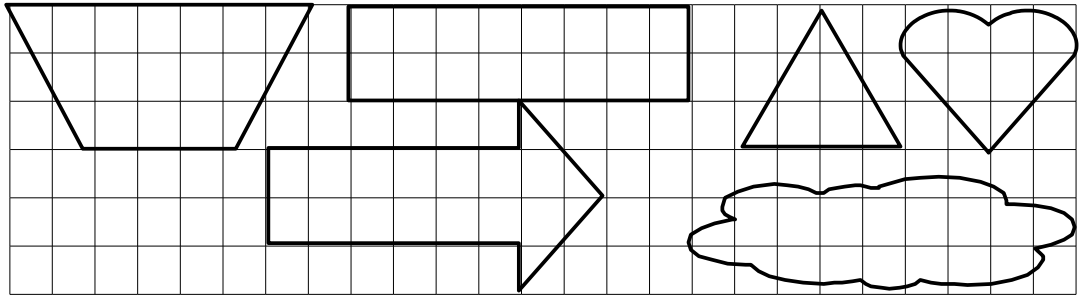

Trace le ou les axes de symétrie des figures suivantes, si il y en a : /6

2.

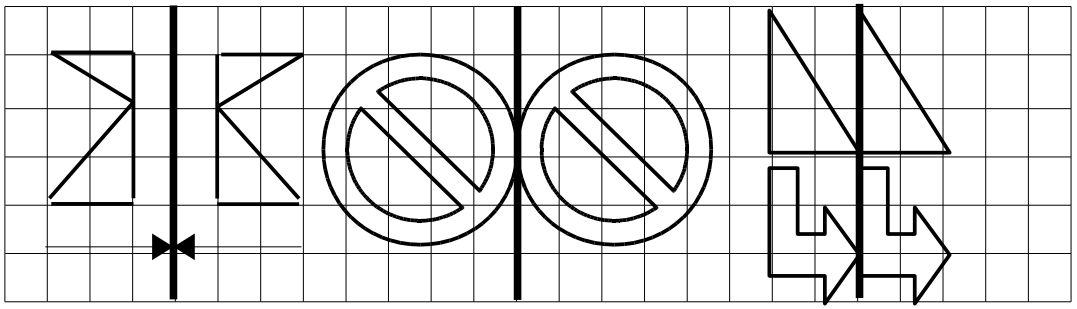

Colorie les figures qui sont symétriques par rapport à l'axe donné: /5

3.

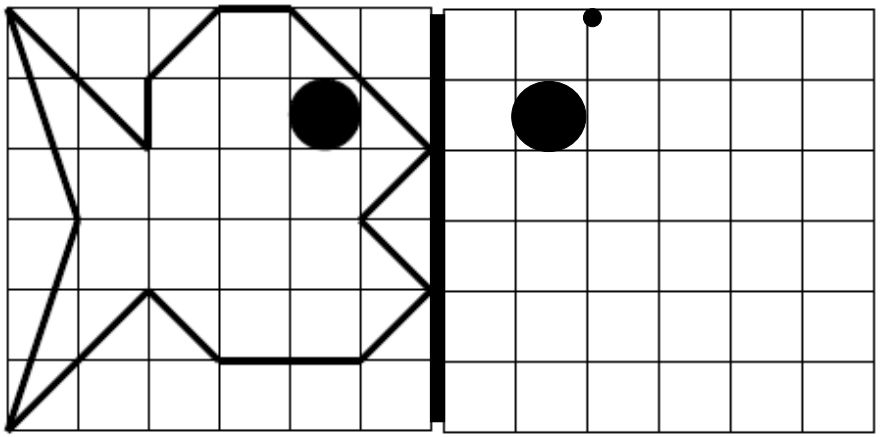

Construis la figure la figure symétrique de ce poisson selon l'axe : /7

4. Décode ce message par symétrie : /2

C'EST BIENTOT LES VACANCES !

Symétrie - Évaluation

O Savoir tracer un axe de symétrie et reproduire une figure symétriquement /20

1.

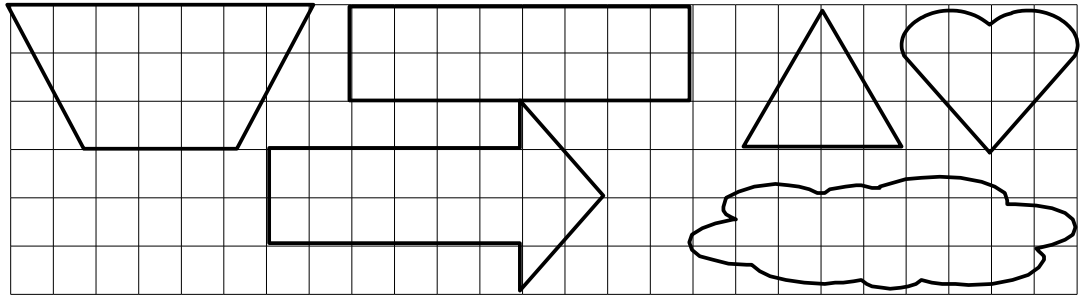

Trace le ou les axes de symétrie des figures suivantes, si il y en a : /6

2.

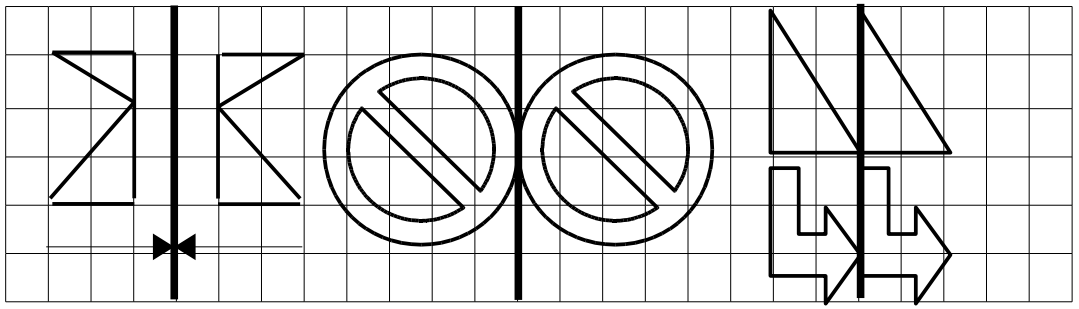

Colorie les figures qui sont symétriques par rapport à l'axe donné: /5

3.

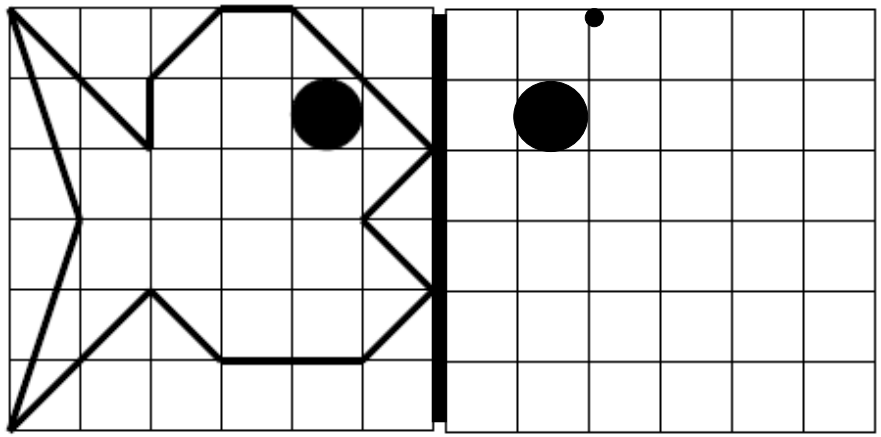

Construis la figure la figure symétrique de ce poisson selon l'axe : /7

4. Décode ce message par symétrie : /2

C'EST BIENTOT LES VACANCES !