Les droites perpendiculaires

Prénom : .....
Date : .....
O Construire une équerre, reconnaître des angles droits

1.

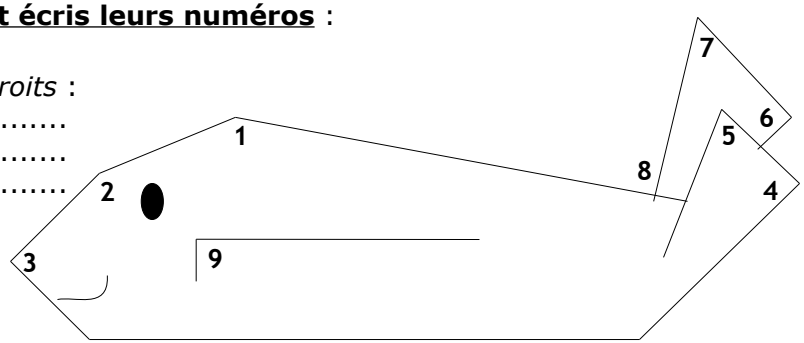

Utilise l'équerre que tu as construite pour reconnaître les angles droits et écris leurs numéros :

Angles droits :
.....
.....
.....

2.

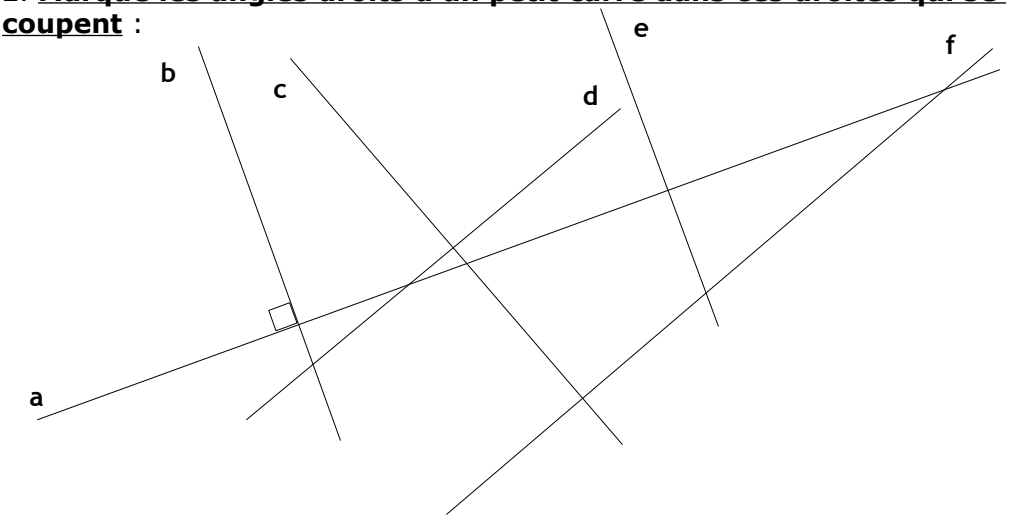

Marque les angles droits d'un petit carré dans ces droites qui se coupent :

3.

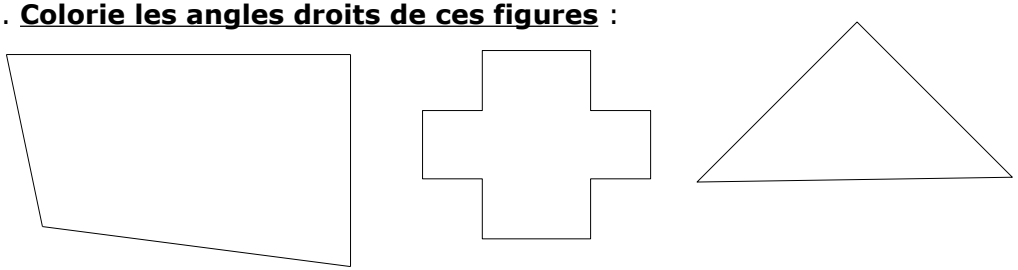

Colorie les angles droits de ces figures :

Les droites perpendiculaires

Prénom : .....
Date : .....
O Construire une équerre, reconnaître des angles droits

1.

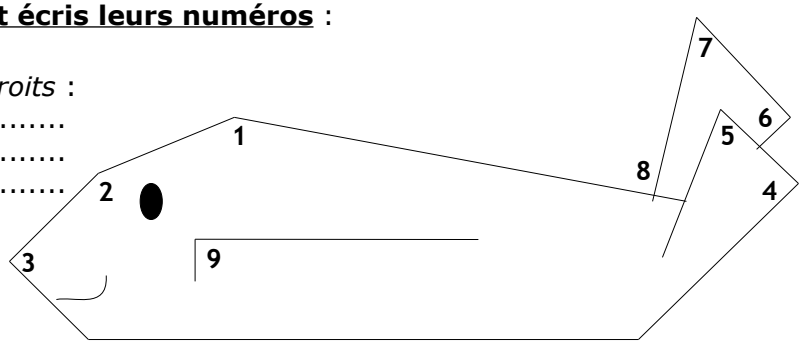

Utilise l'équerre que tu as construite pour reconnaître les angles droits et écris leurs numéros :

Angles droits :
.....
.....
.....

2.

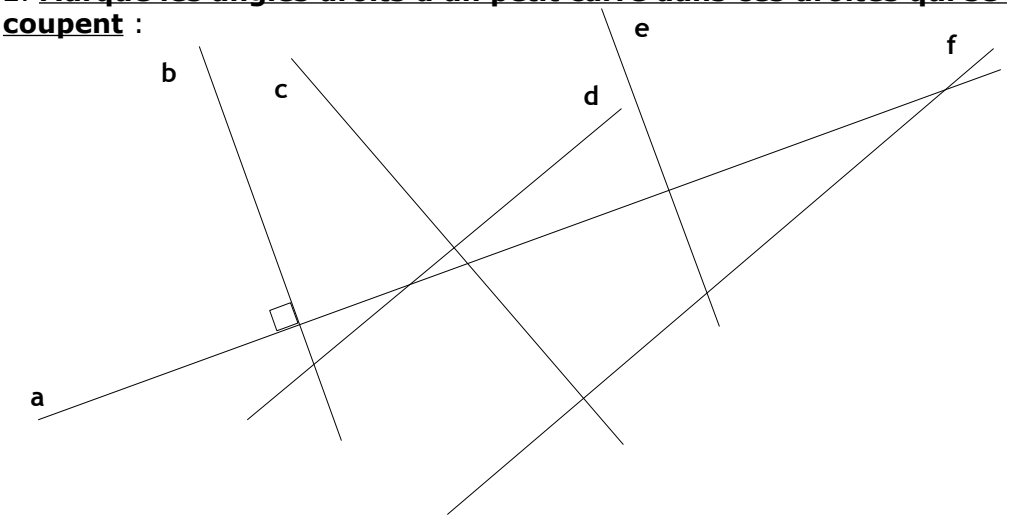

Marque les angles droits d'un petit carré dans ces droites qui se coupent :

3.

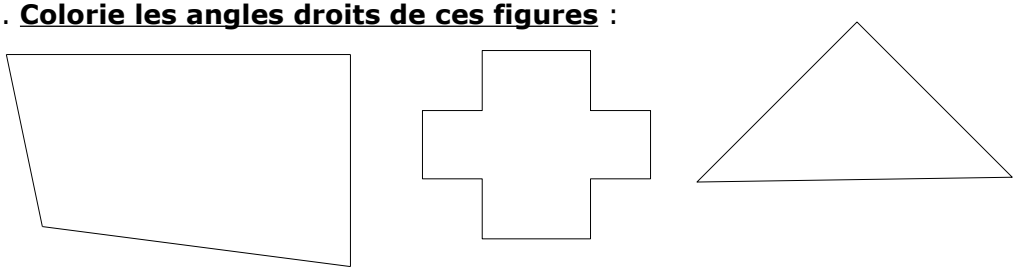

Colorie les angles droits de ces figures :